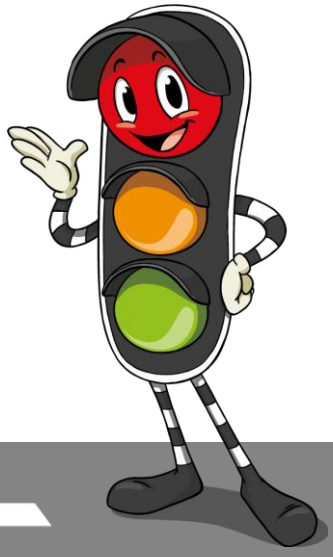

Welke tafel heeft dit antwoord?

Lamineer, knip uit en laat de leerling aangeven welke tafels tot dit antwoord leiden!

1

2

3

4

5

6

7

Tafelmethode met stoplichtkaartjes

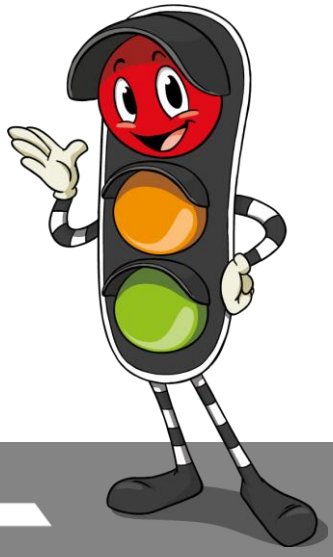

Welke tafel heeft dit antwoord?

Lamineer, knip uit en laat de leerling aangeven welke tafels tot dit antwoord leiden!

8

9

10

12

14

15

16

Tafelmethode met stoplichtkaartjes

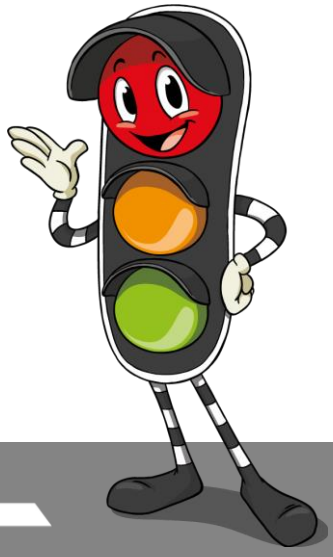

Welke tafel heeft dit antwoord?

Lamineer, knip uit en laat de leerling aangeven welke tafels tot dit antwoord leiden!

18

20

21

24

25

27

28

Tafelmethode met stoplichtkaartjes

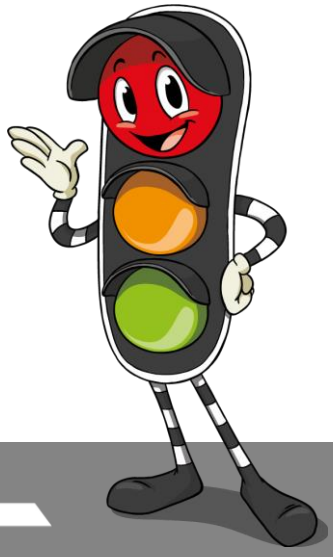

Welke tafel heeft dit antwoord?

Lamineer, knip uit en laat de leerling aangeven welke tafels tot dit antwoord leiden!

30

32

35

36

40

42

45

Tafelmethode met stoplichtkaartjes

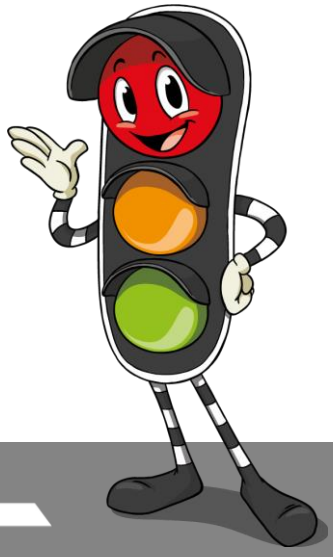

Welke tafel heeft dit antwoord?

Lamineer, knip uit en laat de leerling aangeven welke tafels tot dit antwoord leiden!

48

49

50

54

56

60

63

Tafelmethode met stoplichtkaartjes

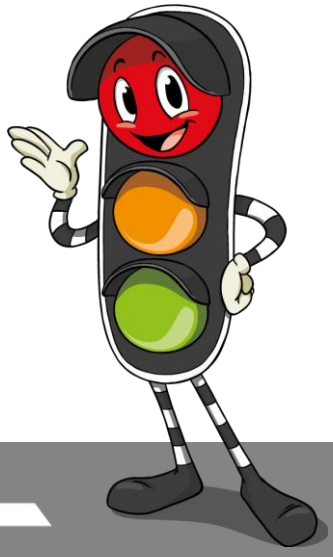

Welke tafel heeft dit antwoord?

Lamineer, knip uit en laat de leerling aangeven welke tafels tot dit antwoord leiden!

64

70

72

80

81

90

100

Tafelmethode met stoplichtkaartjes